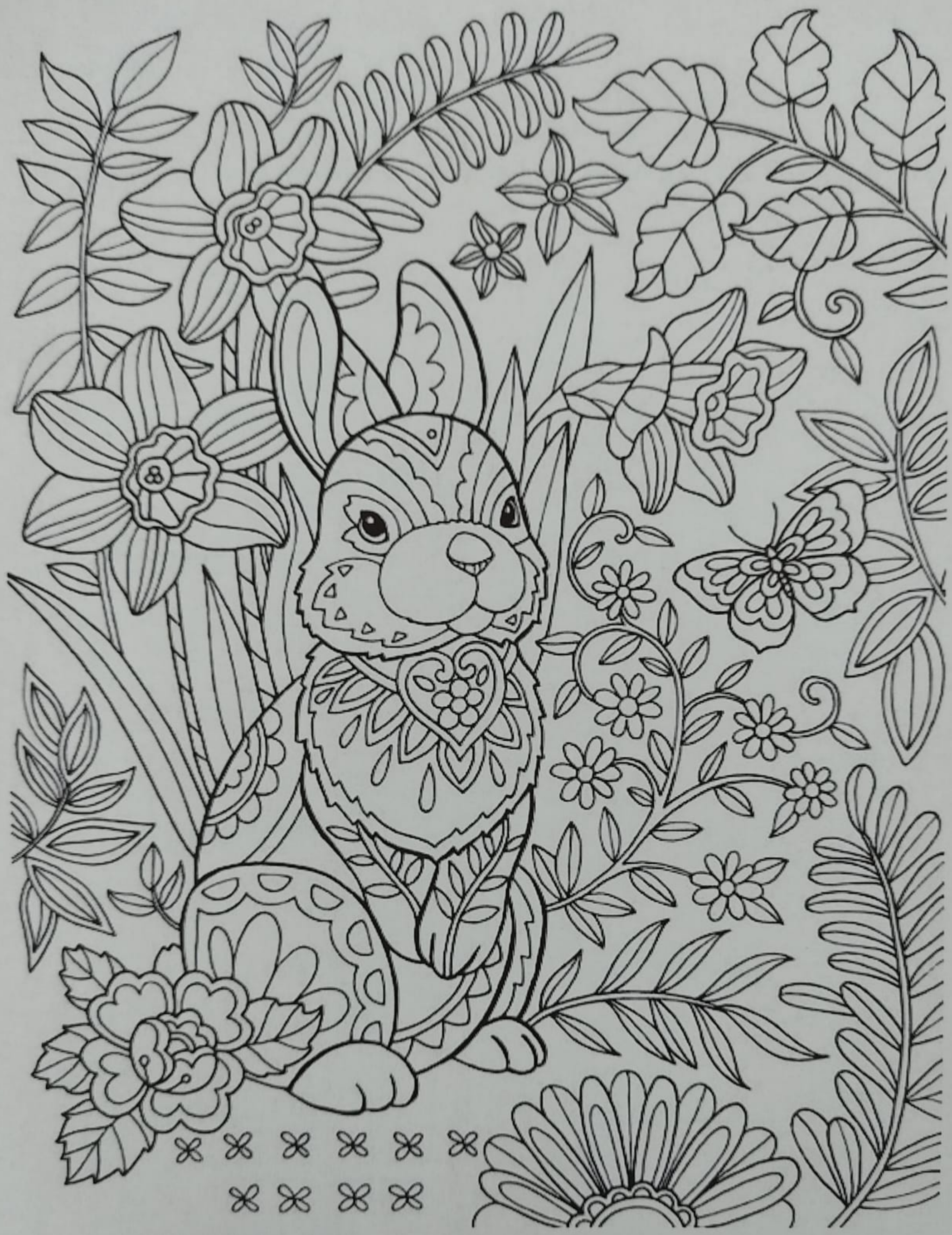

TITOLO DISEGNO:_____

DATA: _____ NOME: _____

ESEMPIO DELL'ESERCIZIO

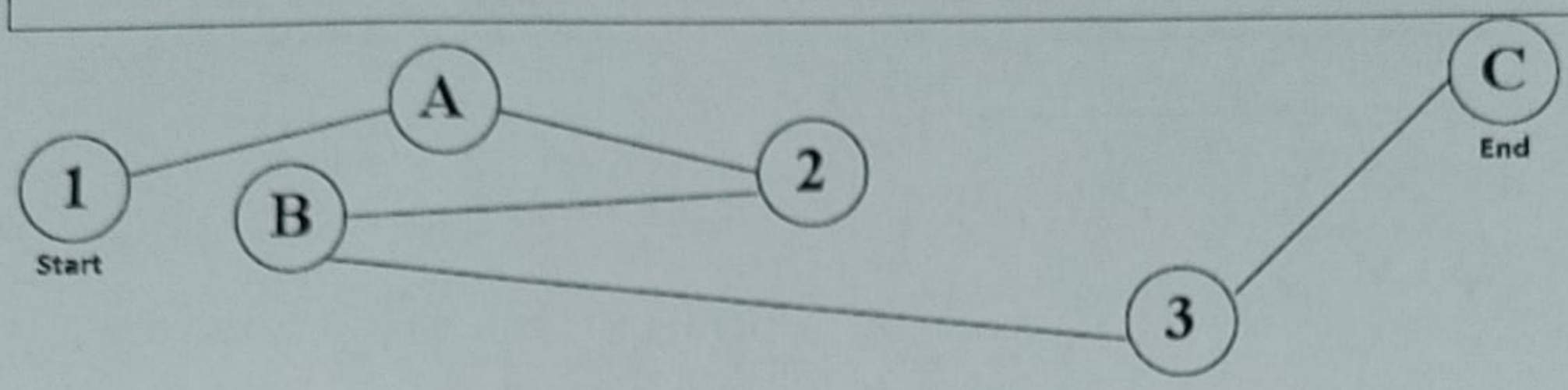

Collega il numero alla lettera dell'alfabeto seguendo la successione

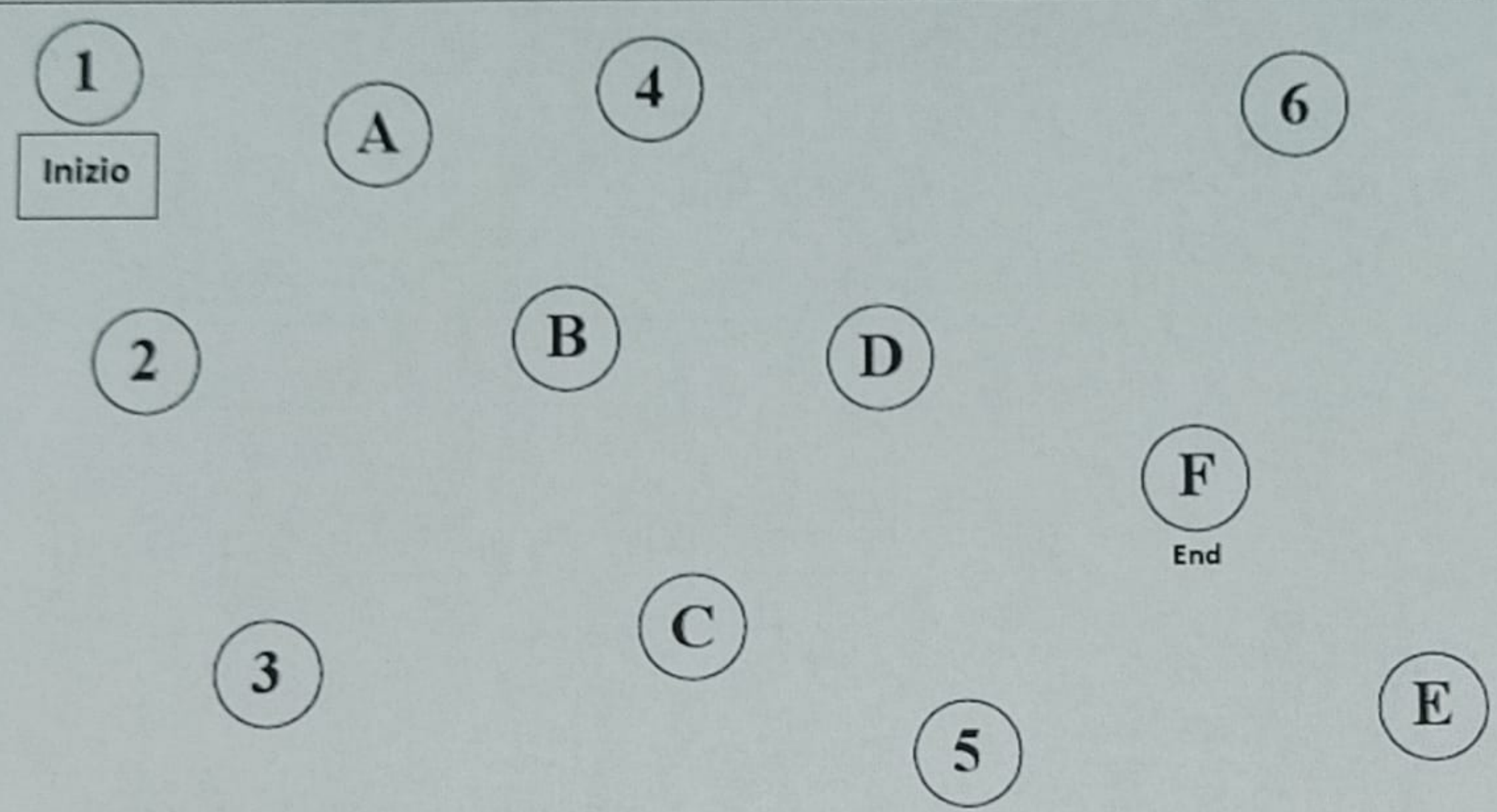

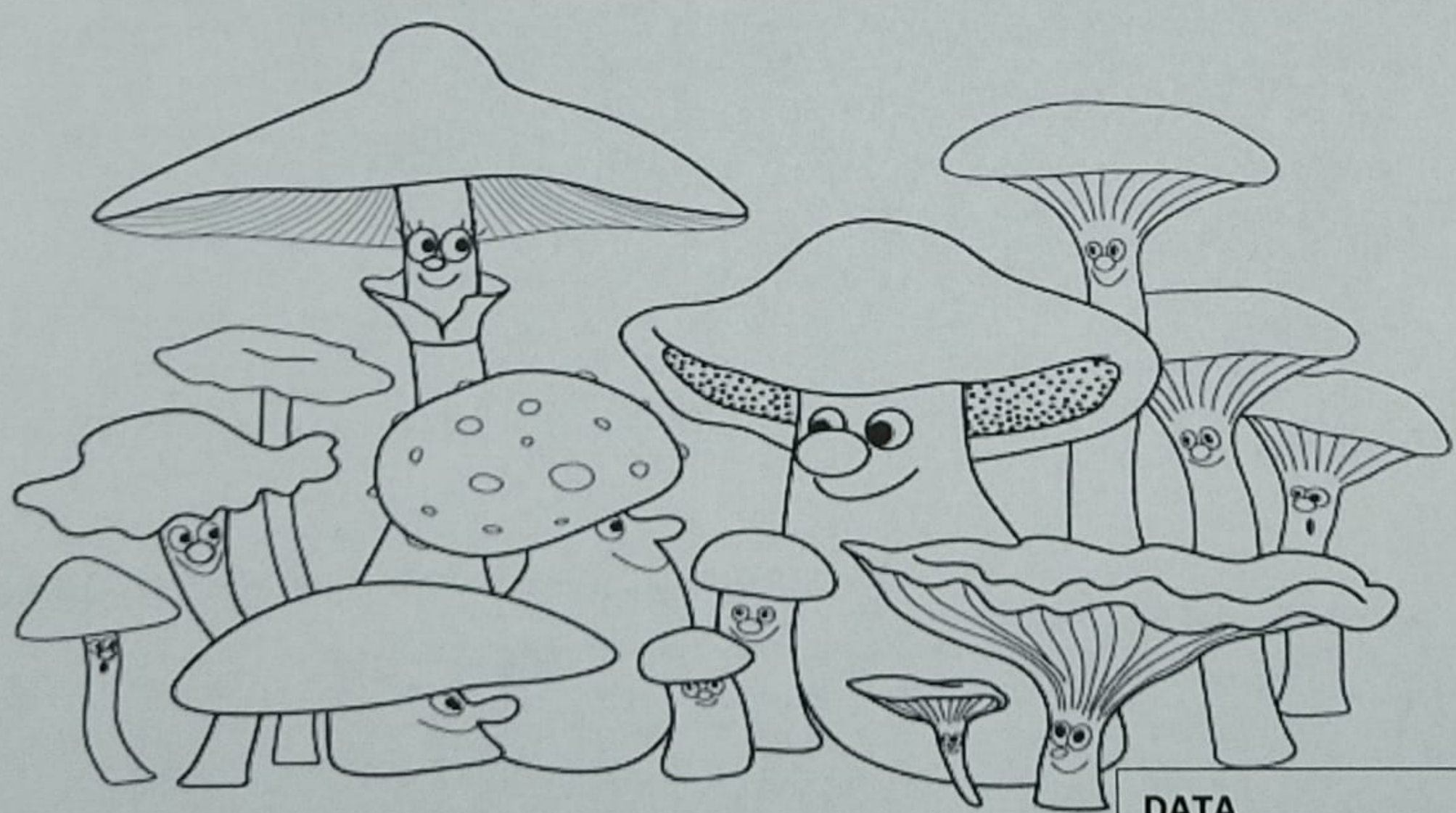

DATA _____

NOME _____

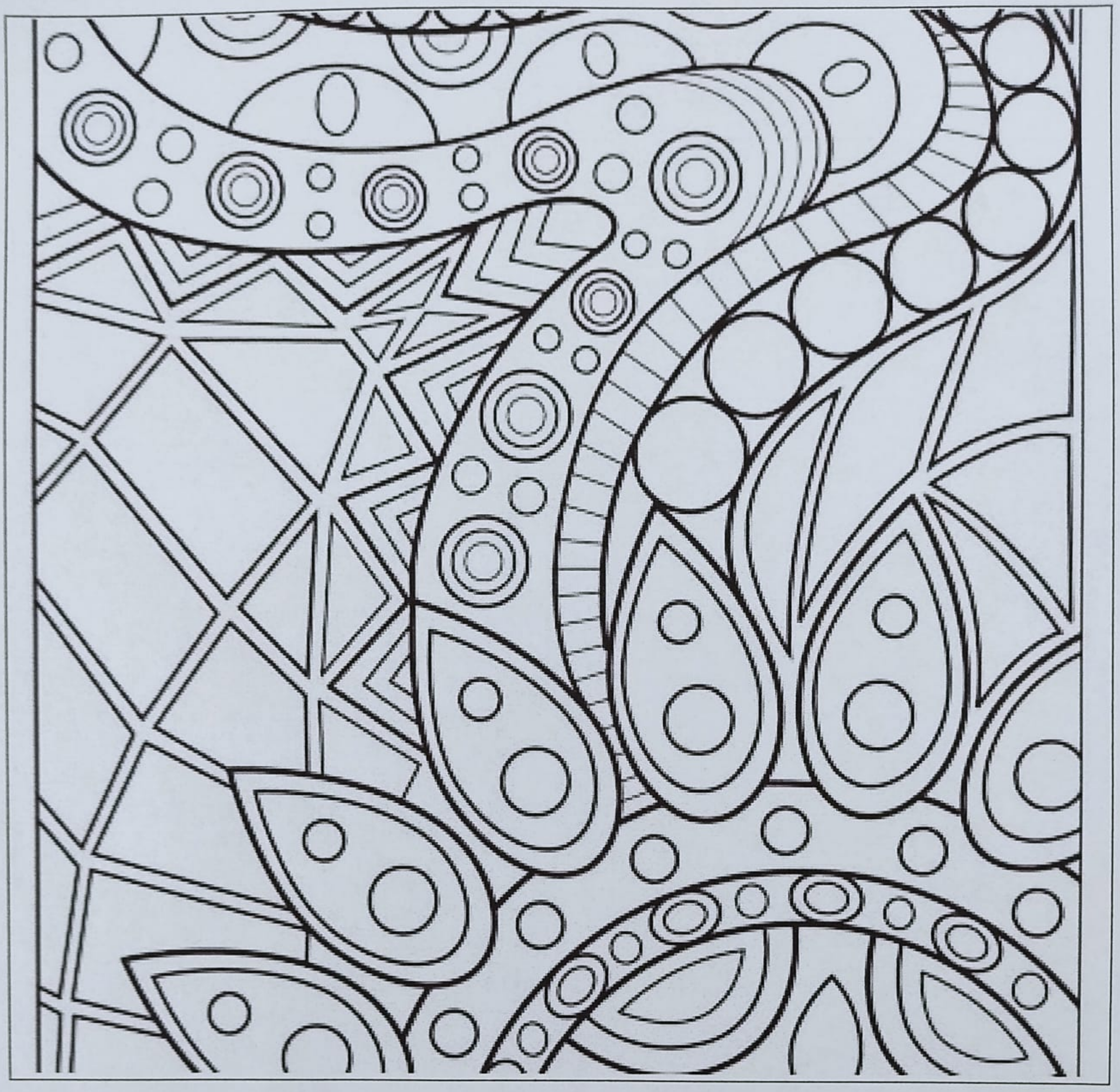

DAI UN TITOLO AL TUO CAPOLOVORO:

_____

DATA _____ NOME _____

COMPLEANNI

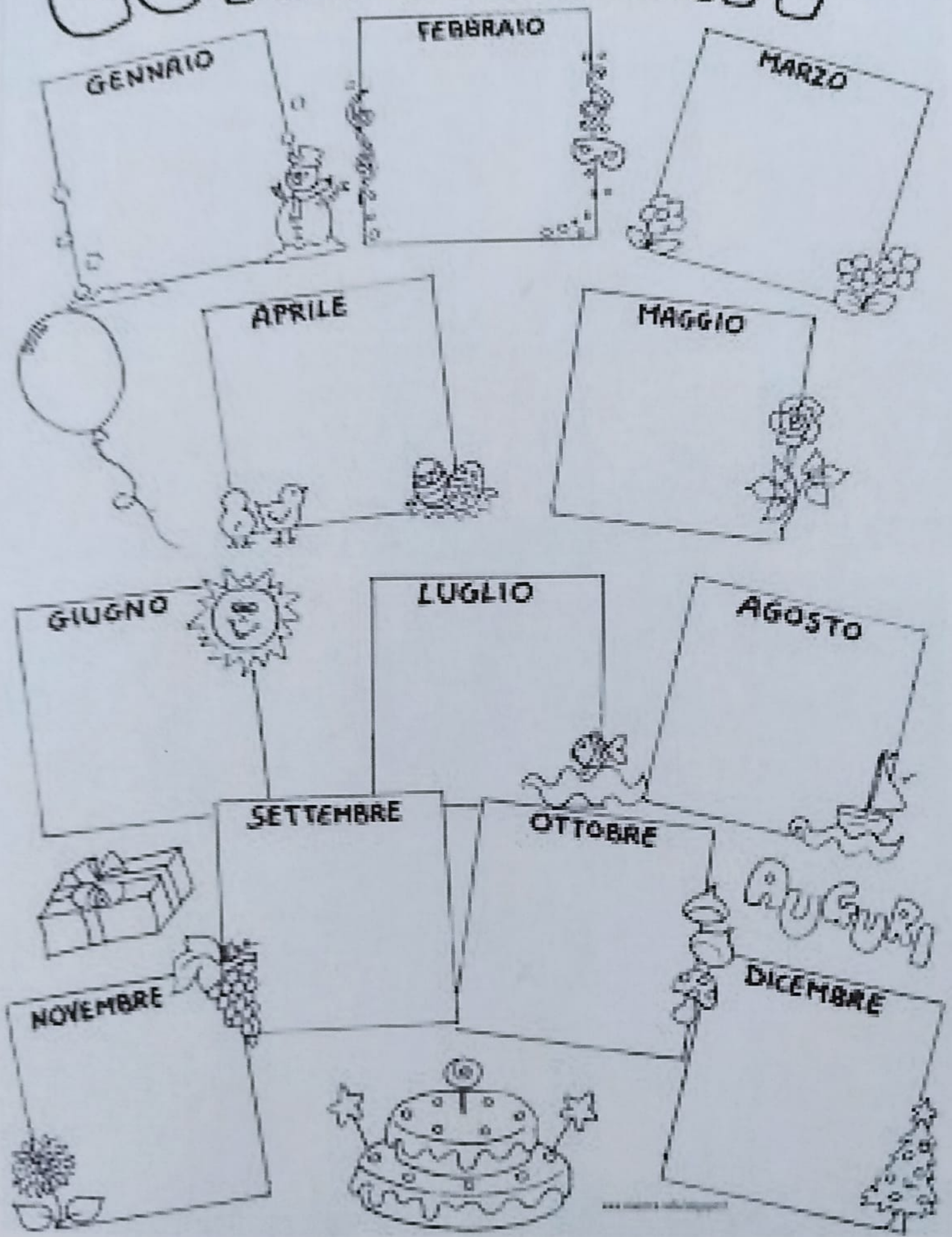

INDIVIDUA IL MESE DEL TUO COMPLEANNO E SCRIVI ALL'INTERNO IL GIORNO E L'ANNO. CONTINUA SCRIVENDO QUELLI DEI TUOI CARI INDICANDO A CHI SI RIERISCE (figlio/a, nipote, ecc. ecc.)

Il reticolo

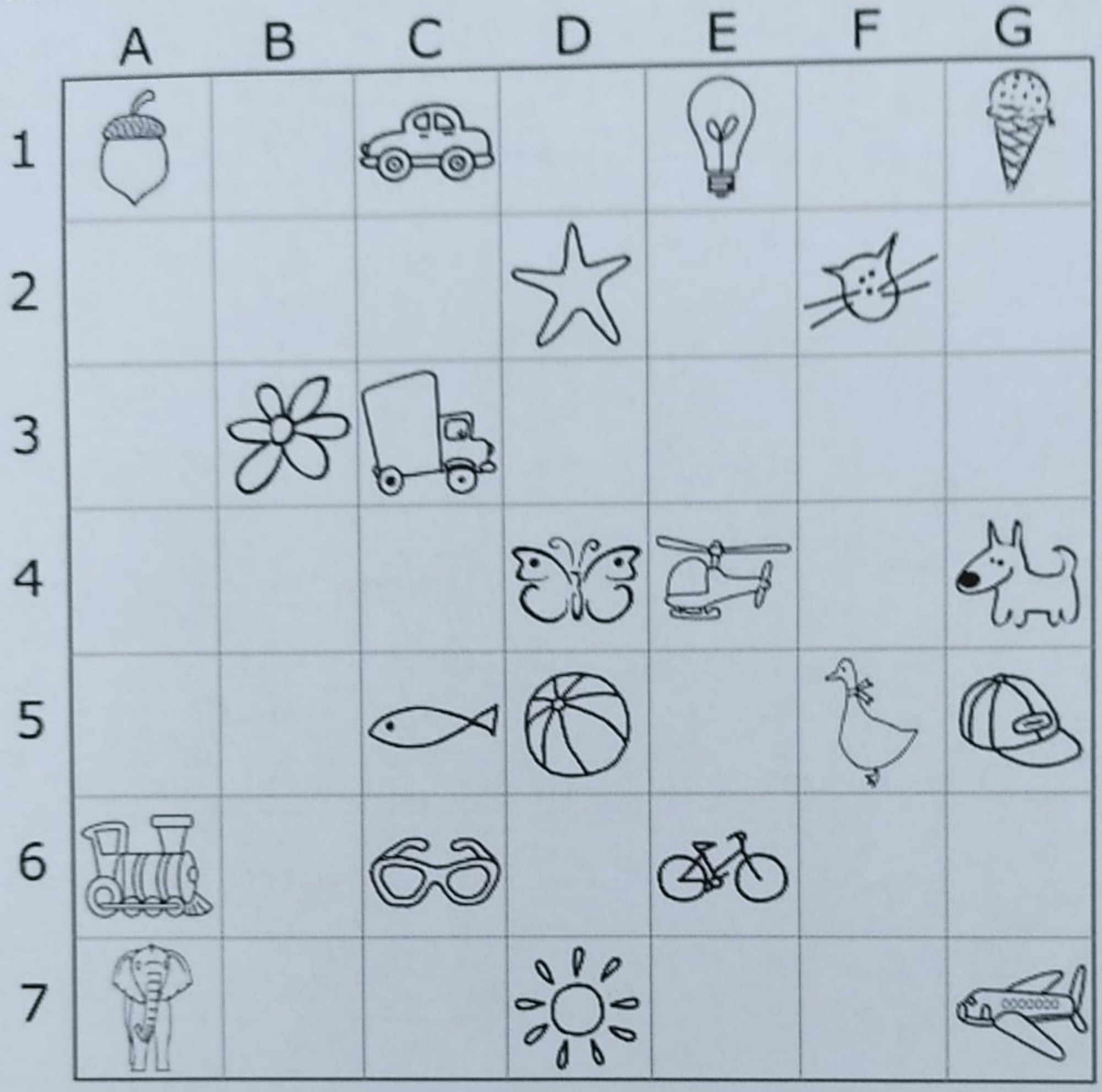

• Osserva il reticolo e scrivi cosa si trova nelle caselle indicate.

A-1= .....
C-3= .....
E-4= .....
E-6= .....
F-2= .....
A-6= .....
B-3= .....

G-7= .....
E-1= .....
C-5= .....
D-5= .....
D-4= .....
G-4= .....
A-7= .....

G-1= .....
C-6= .....
F-5= .....
D-7= .....
C-1= .....
G-5= .....
D-2= .....

• **Obiettivo didattico**: individuare la posizione degli elementi utilizzando il reticolo.

DATA _____ - NOME _____